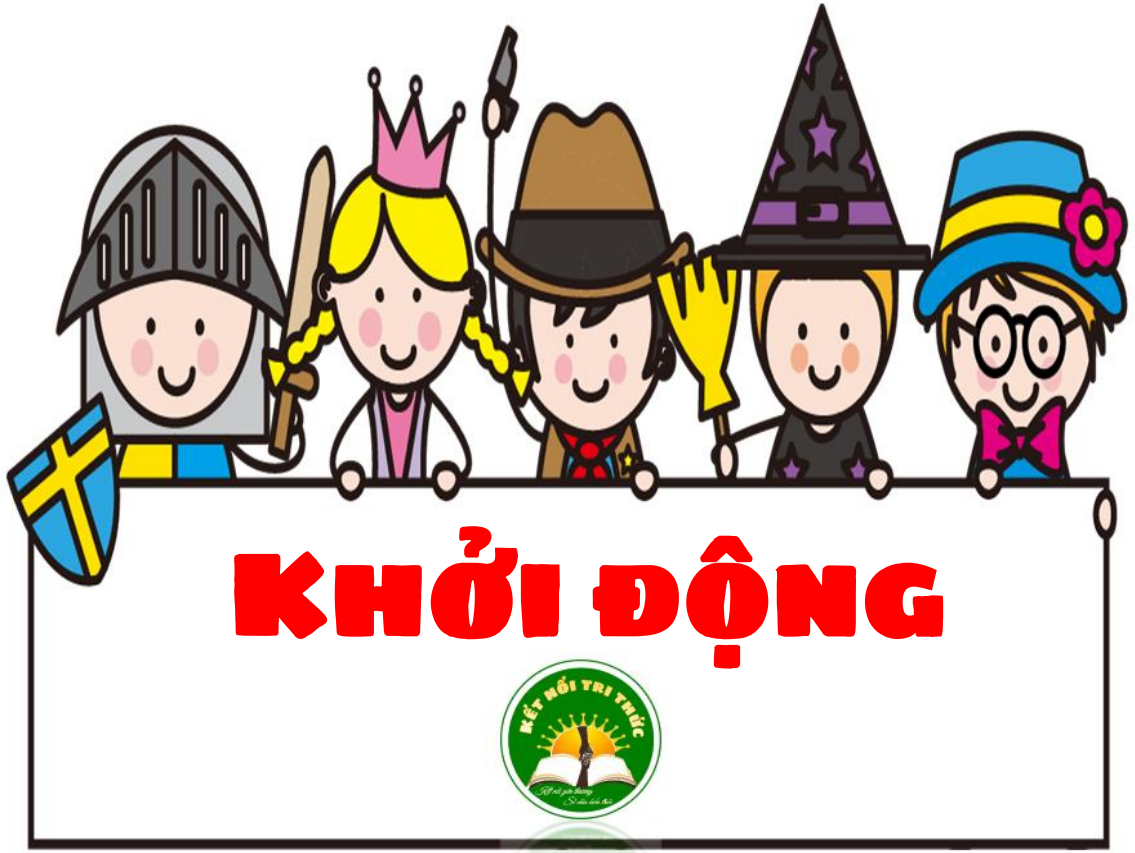

# KHỞI ĐỘNG

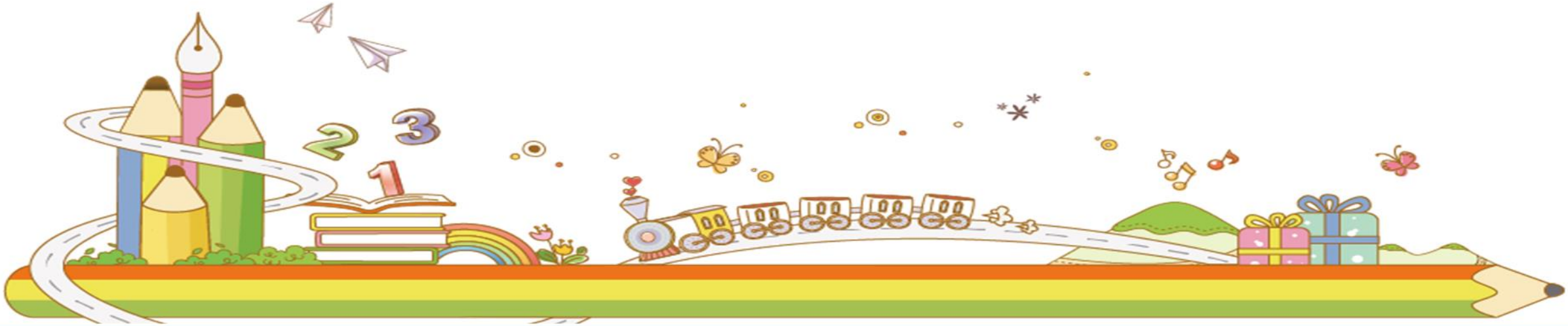

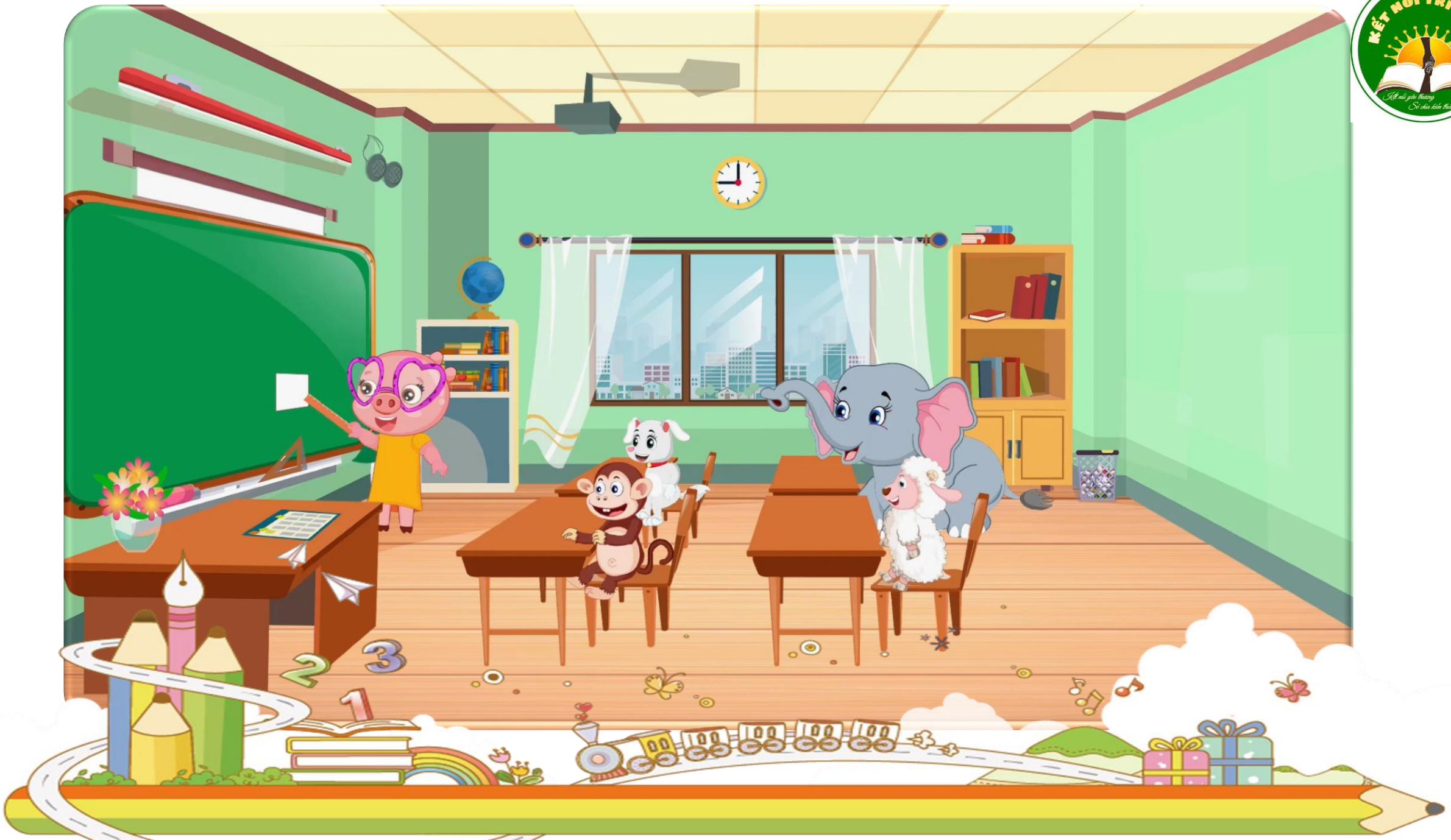

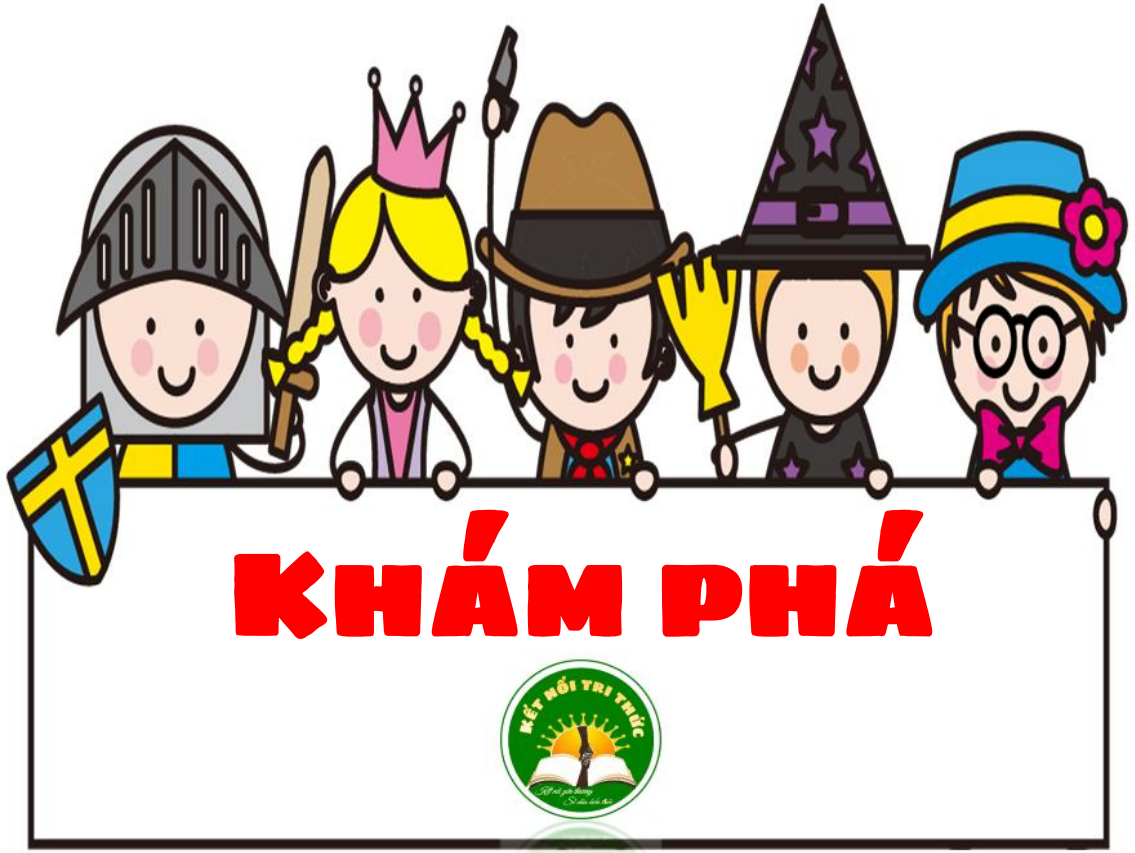

# KHÁM PHÁ

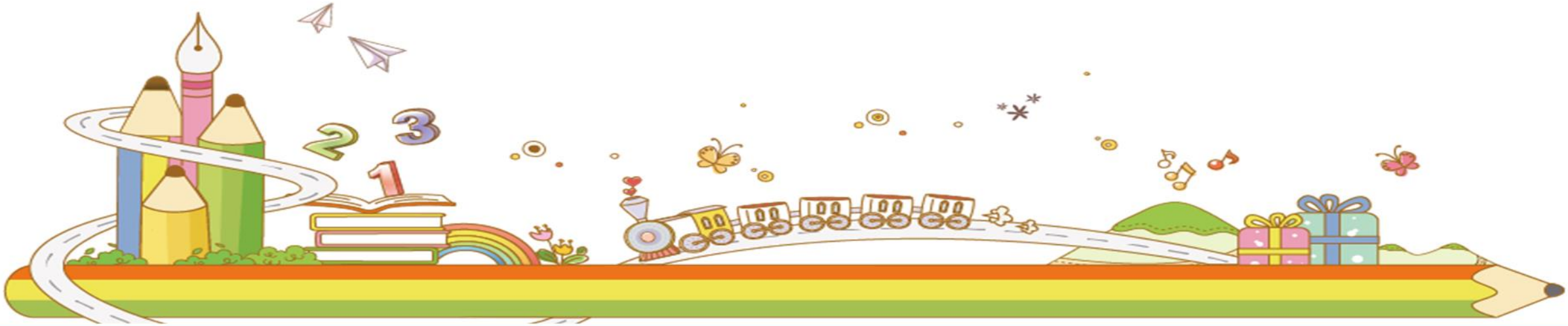

Khám phá

a) Góc

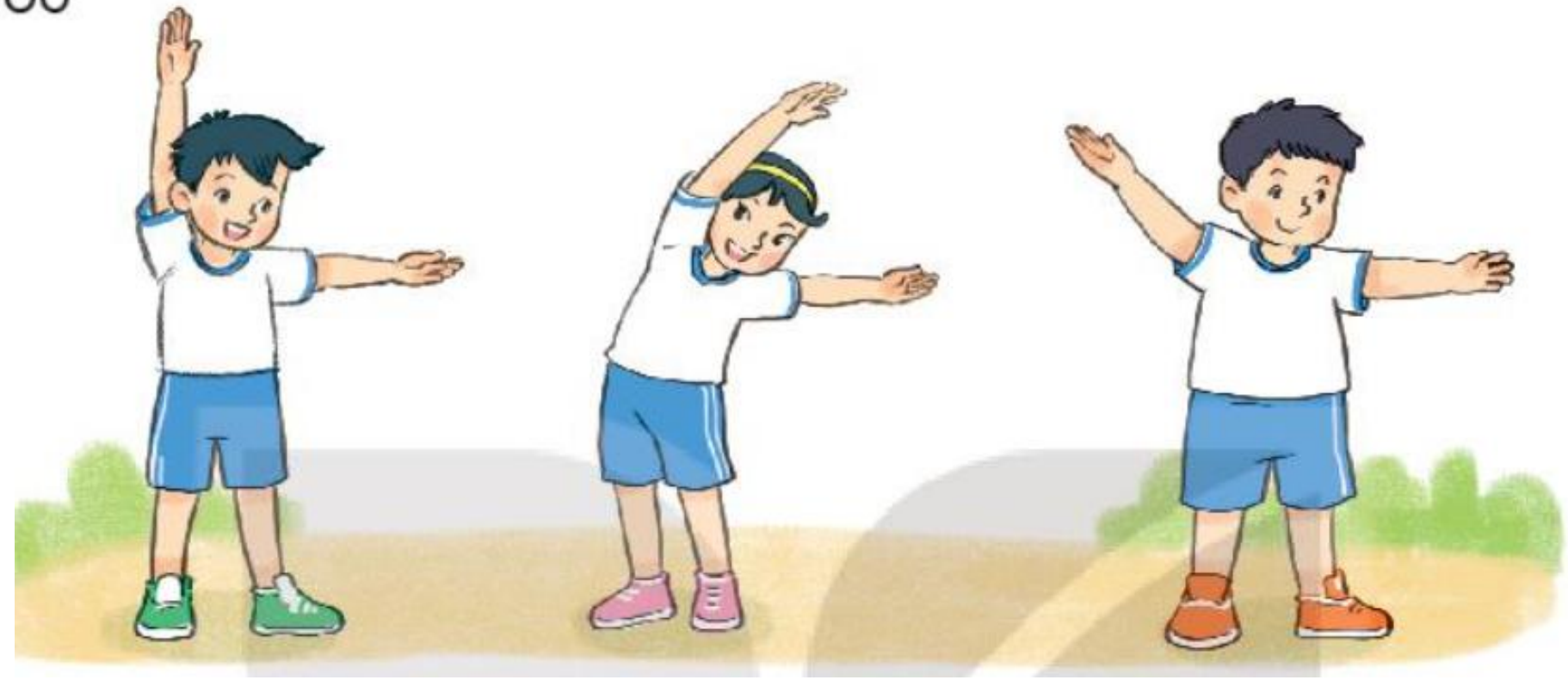

**Hai tay của mỗi bạn cho ta hình ảnh về góc**

Khám phá

a) Góc

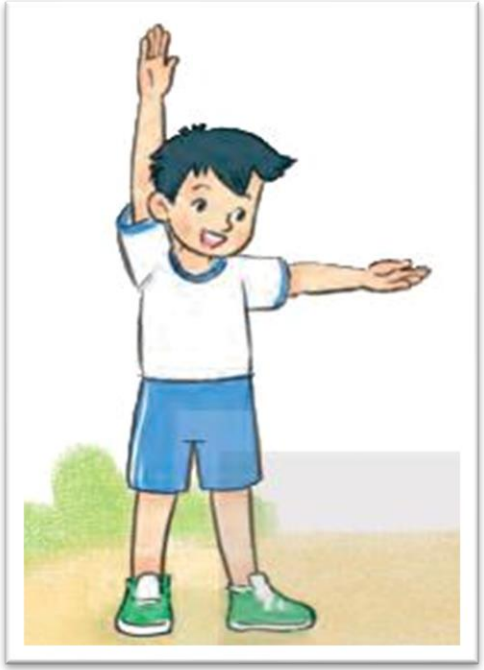

Góc vuông

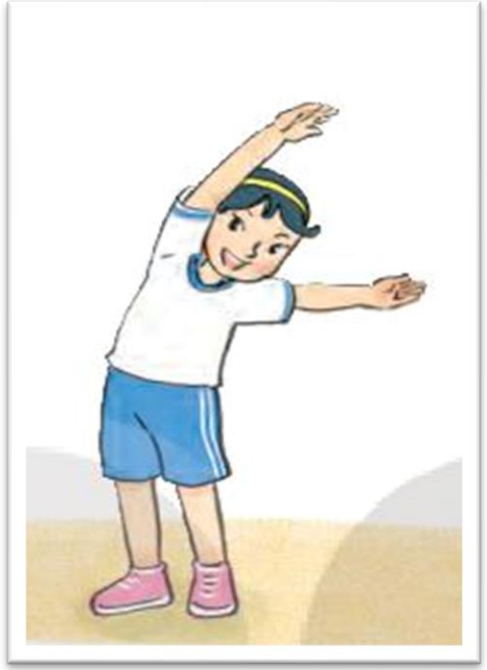

Góc không vuông

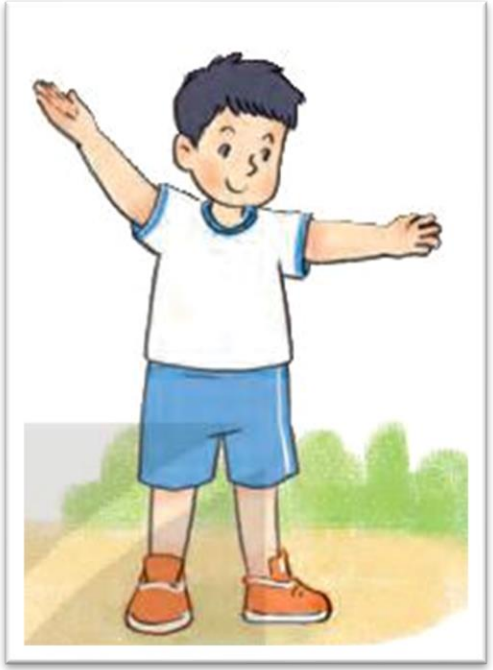

Góc không vuông

khám phá

## b) Góc vuông, góc không vuông

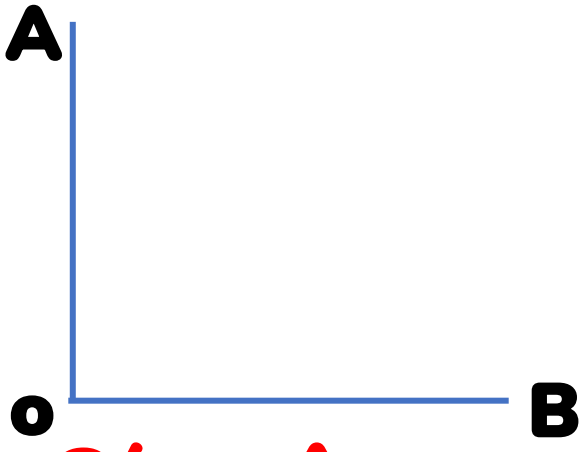


Góc vuông

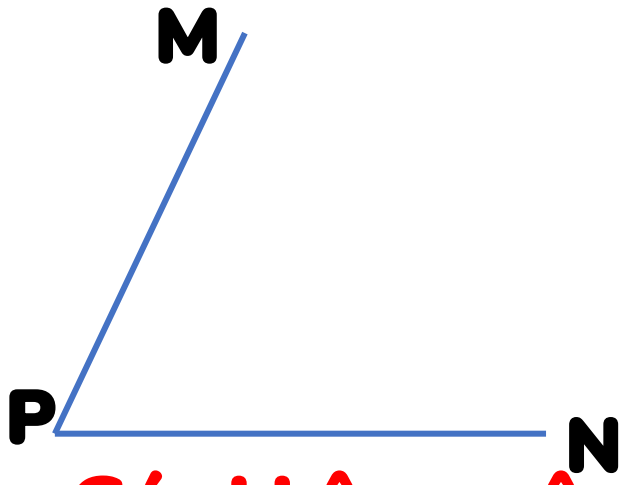


Góc khôngvuông

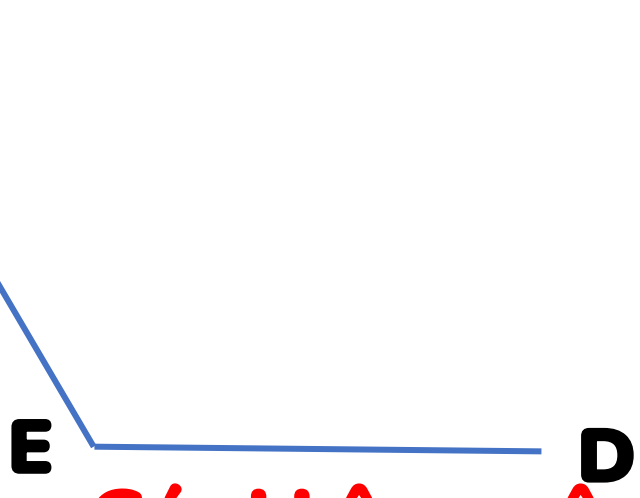


Góc khôngvuông

Góc vuông đỉnh O; cạnh OA, OB.

Góc không vuông đỉnh P; cạnh PM, PN.

Góc không vuông đỉnh E; cạnh EC, ED.

Khám phá

c) Ê ke

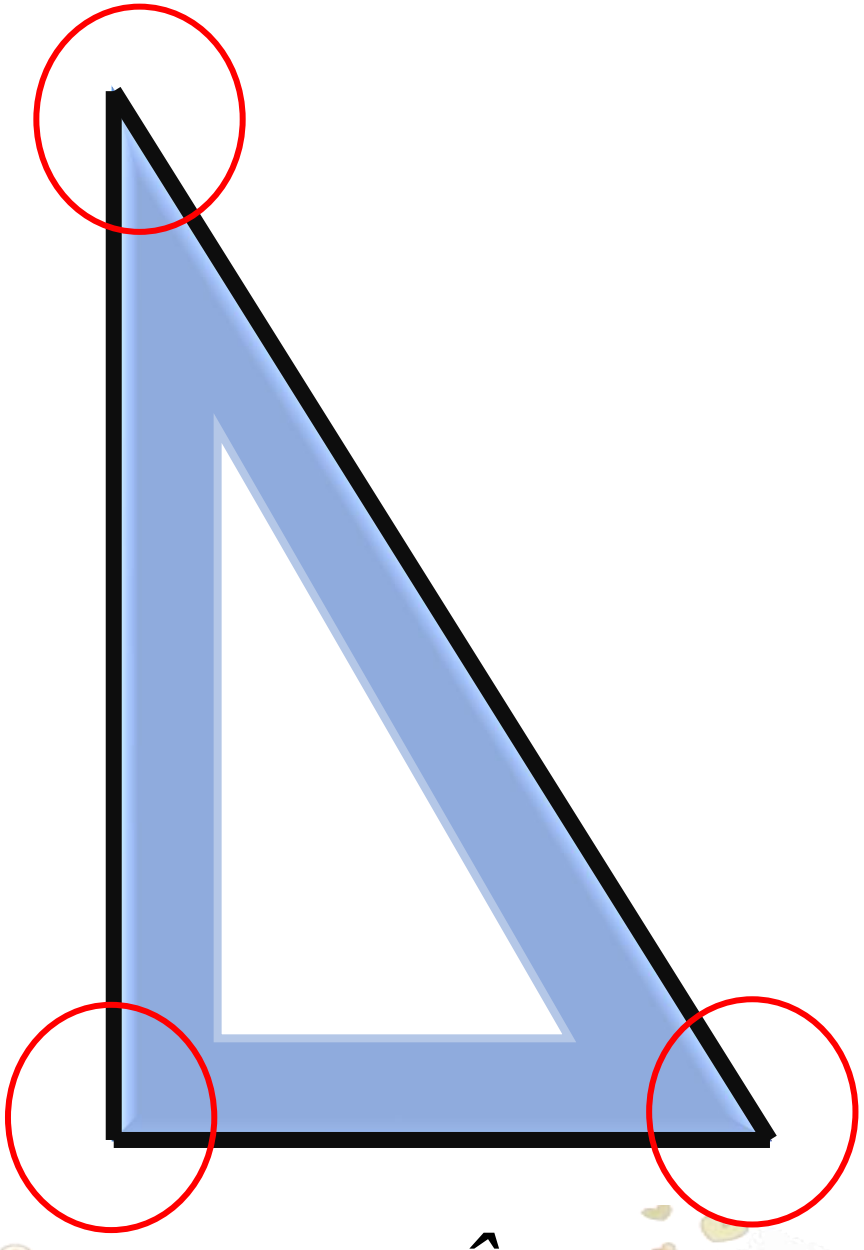

*Thước Ê-ke*

khám phá

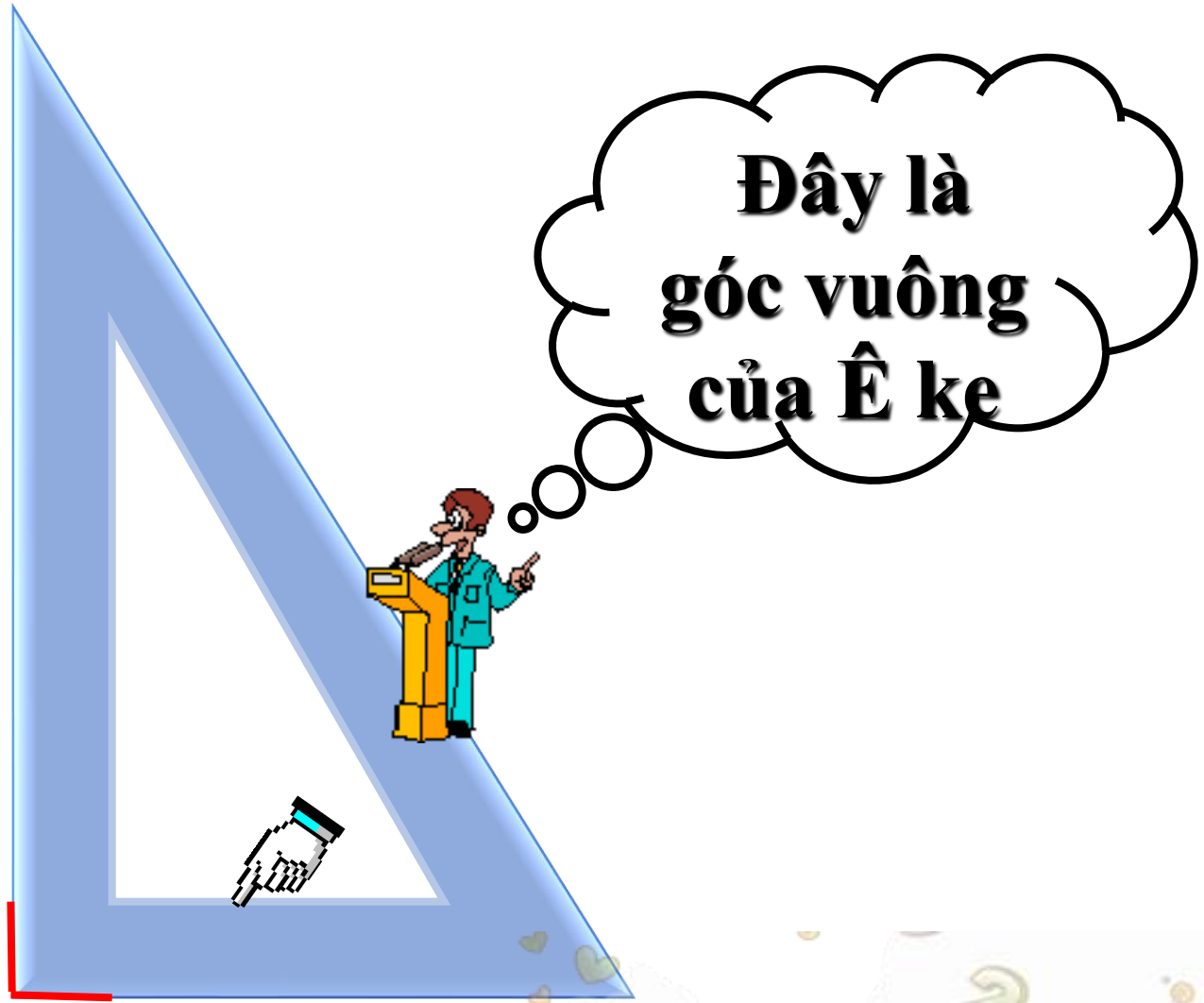


*Thước ê ke*

Khám phá

# Cách sử dụng Ê ke:

- Đặt đỉnh góc vuông của thước ê ke và một cạnh trùng với đỉnh và một cạnh của góc cần kiểm tra.
- Xét cạnh còn lại của góc

+ Nếu cạnh còn lại của thước trùng với cạnh còn lại của góc cần kiểm tra thì đó là góc vuông.

+ Ngược lại, góc đó là góc không vuông.

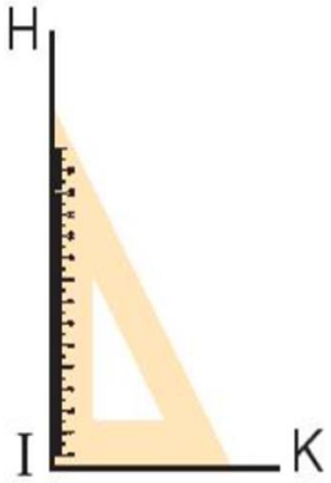


Dùng ê ke để biết góc vuông hay góc không vuông

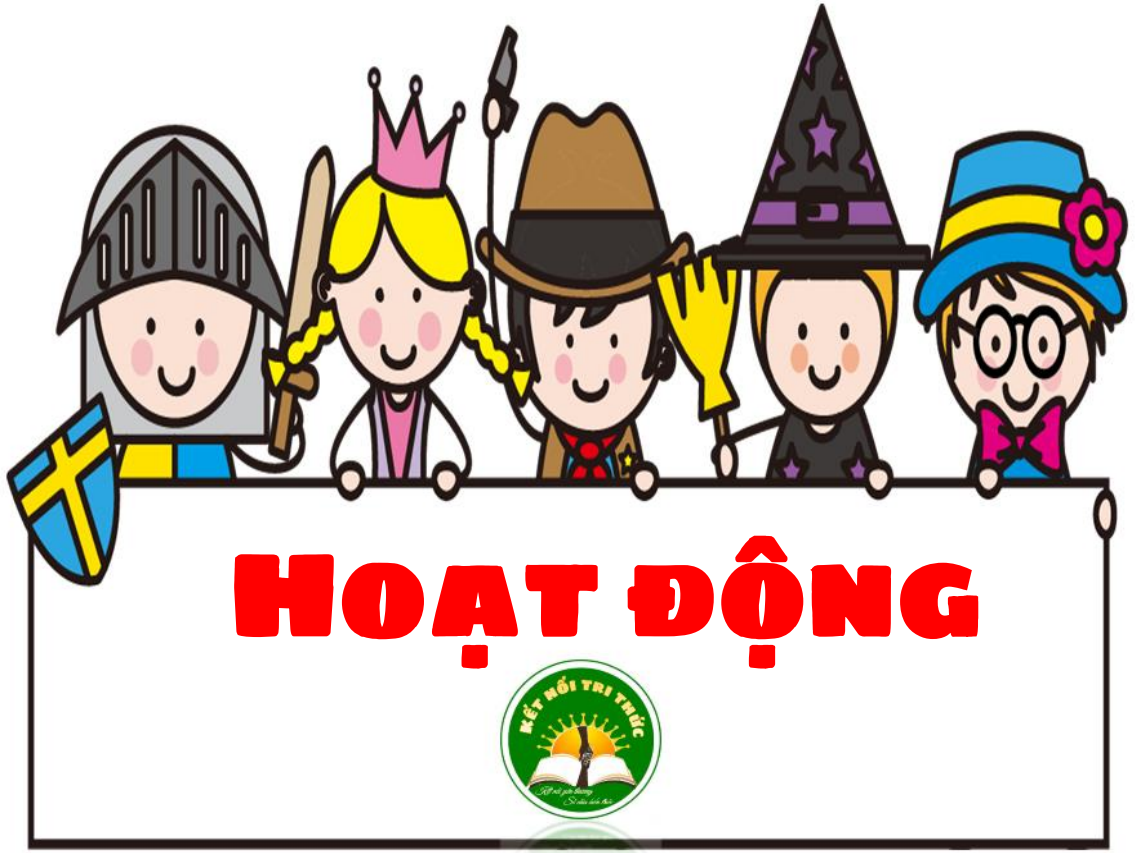

# HOẠT ĐỘNG

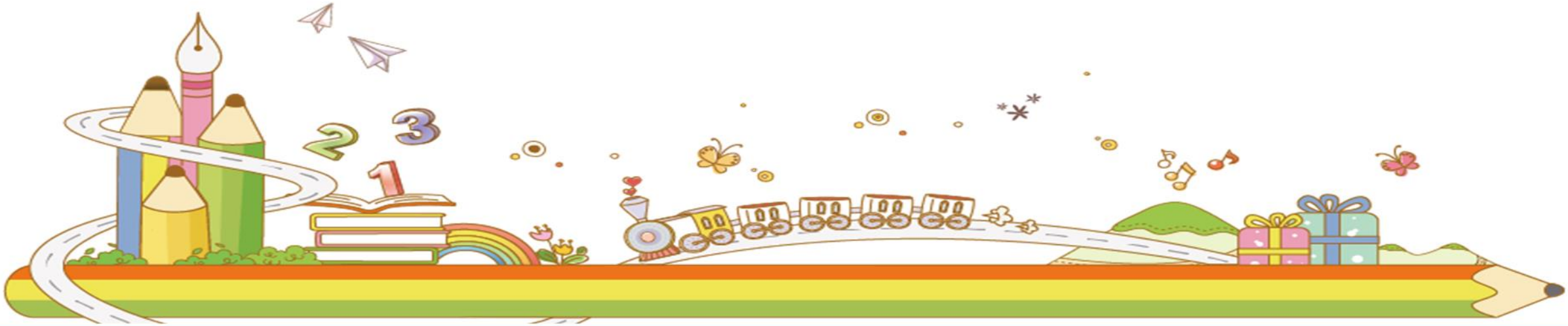

hoạt động

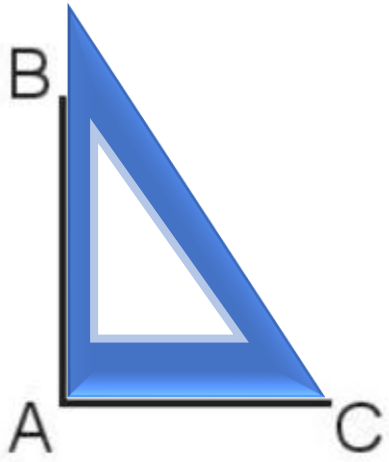

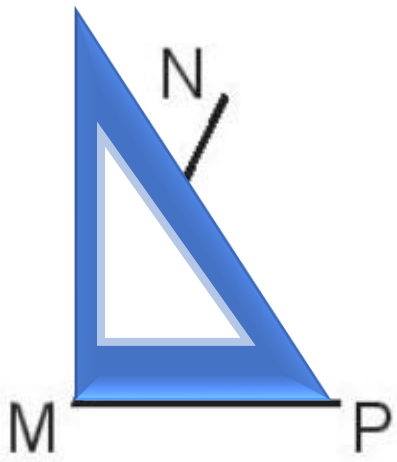

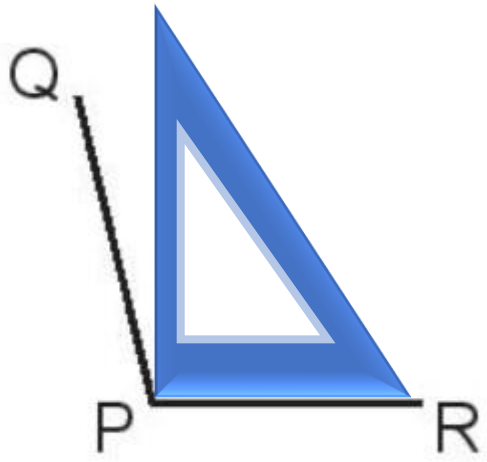

Dùng ê ke, hãy tìm góc vuông, góc không vuông trong các hình dưới đây:

**Góc vuông**

**Góc không vuông**

**Góc không vuông**

hoạt động

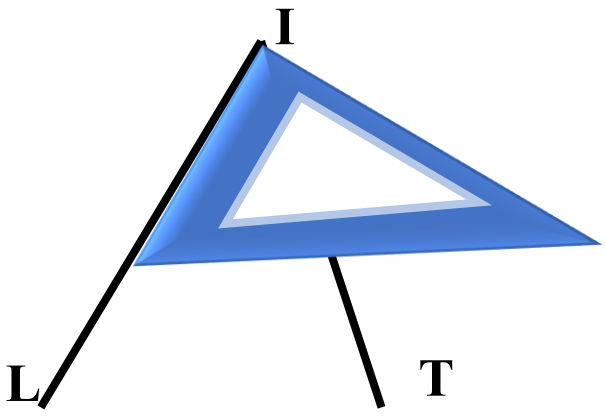

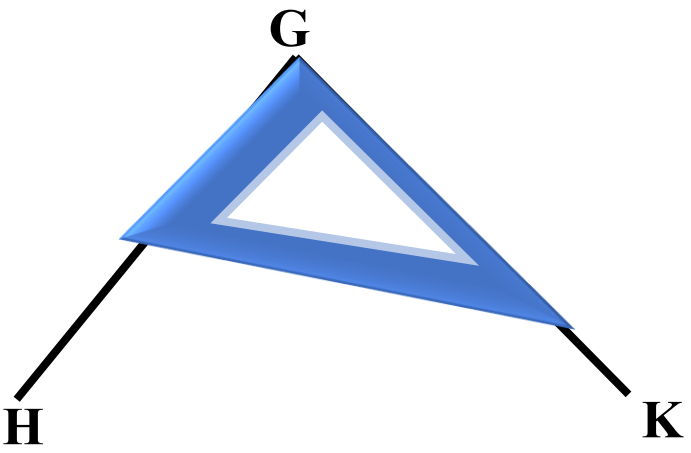

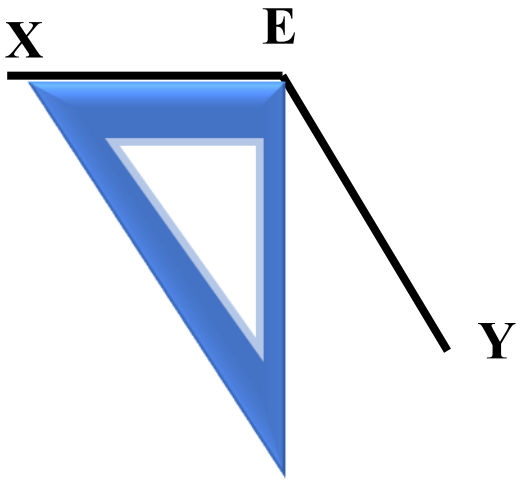

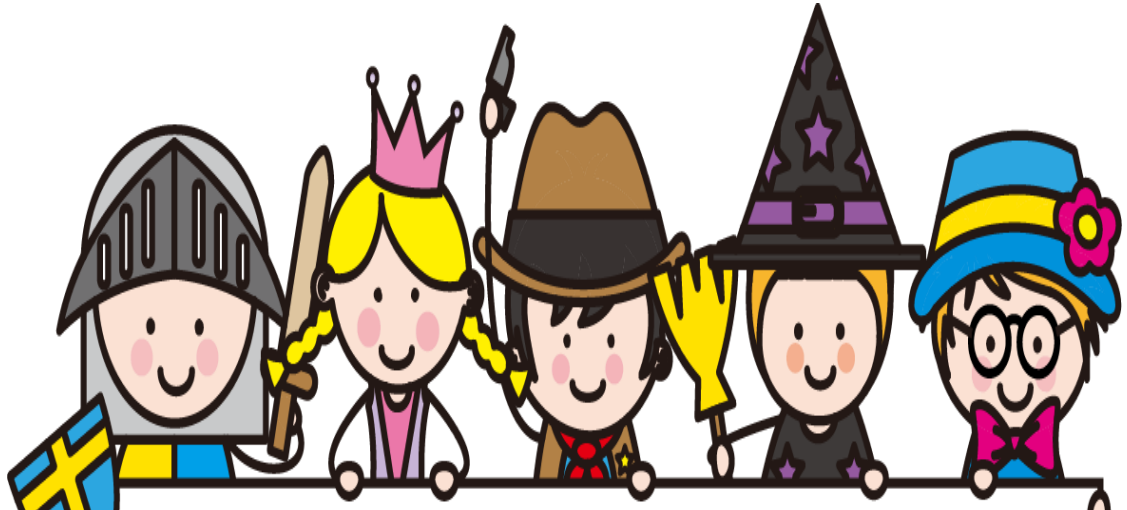

Dùng ê ke, hãy tìm góc vuông, góc không vuông trong các hình dưới đây:

Góc không vuông

Góc vuông

Góc không vuông

# LUYỆN TẬP

luyện tập

# 1 Hình vẽ một góc vuông trên lưới ô vuông

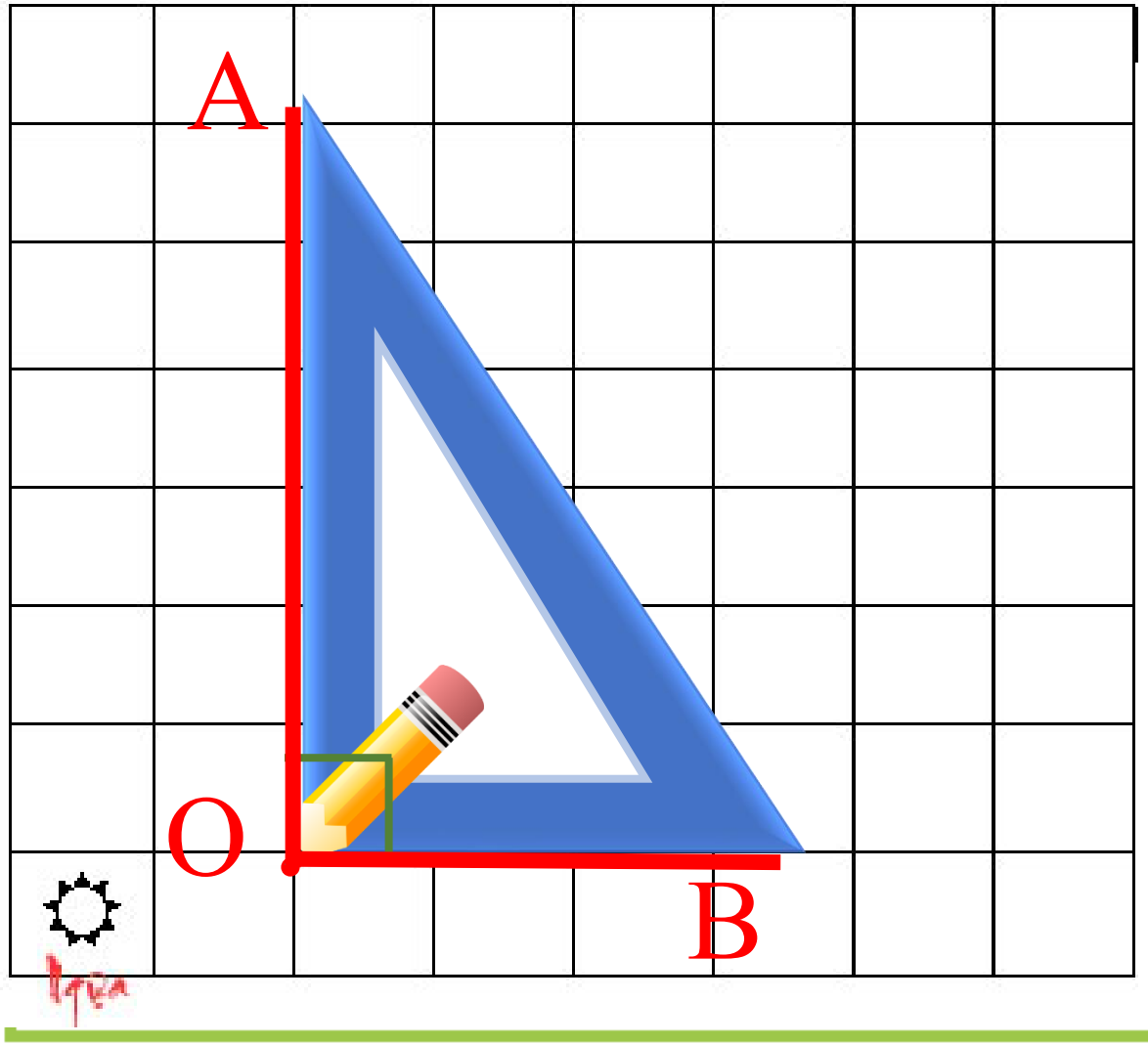

luyện tập

## 2 Trong các hình sau, hình nào có nhiều góc vuông nhất

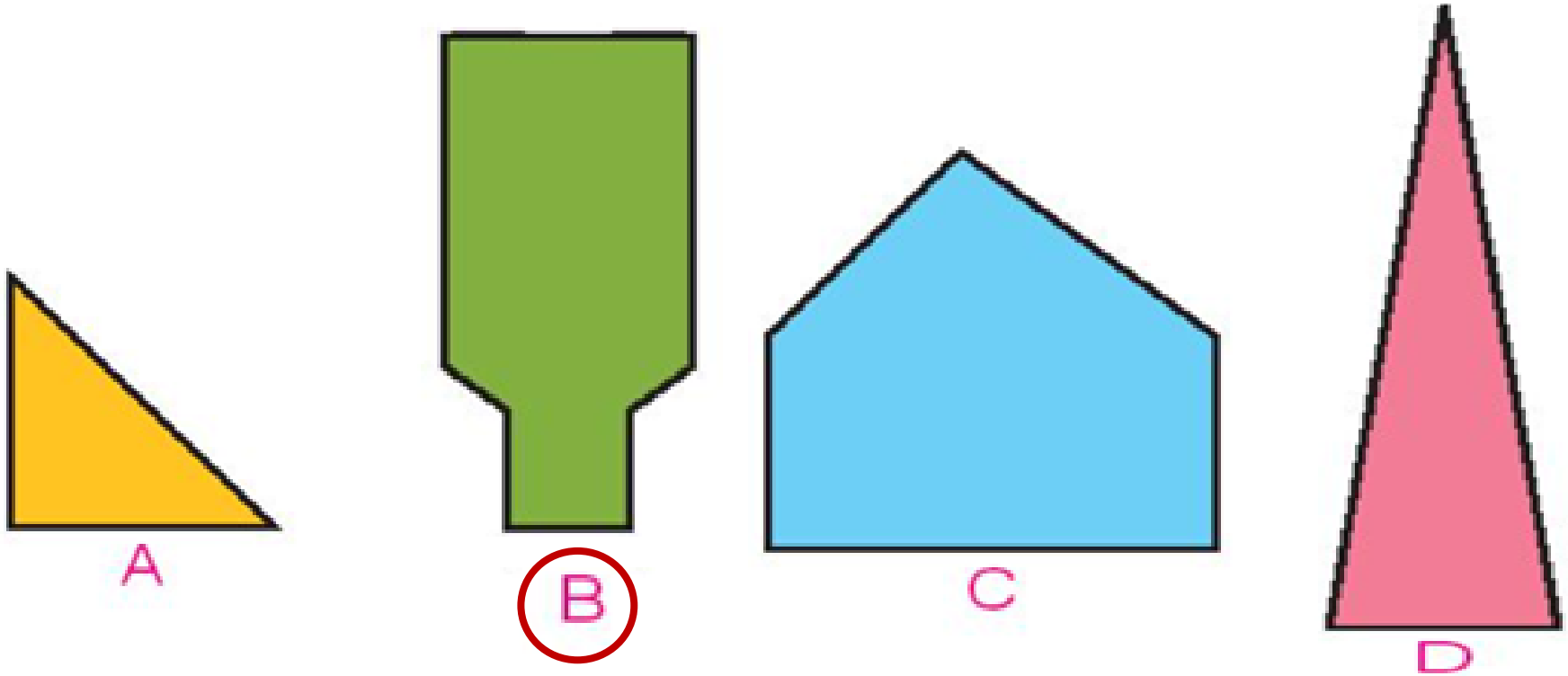


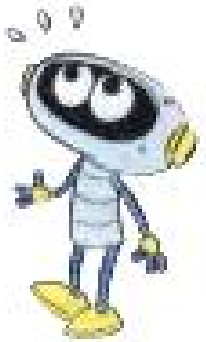

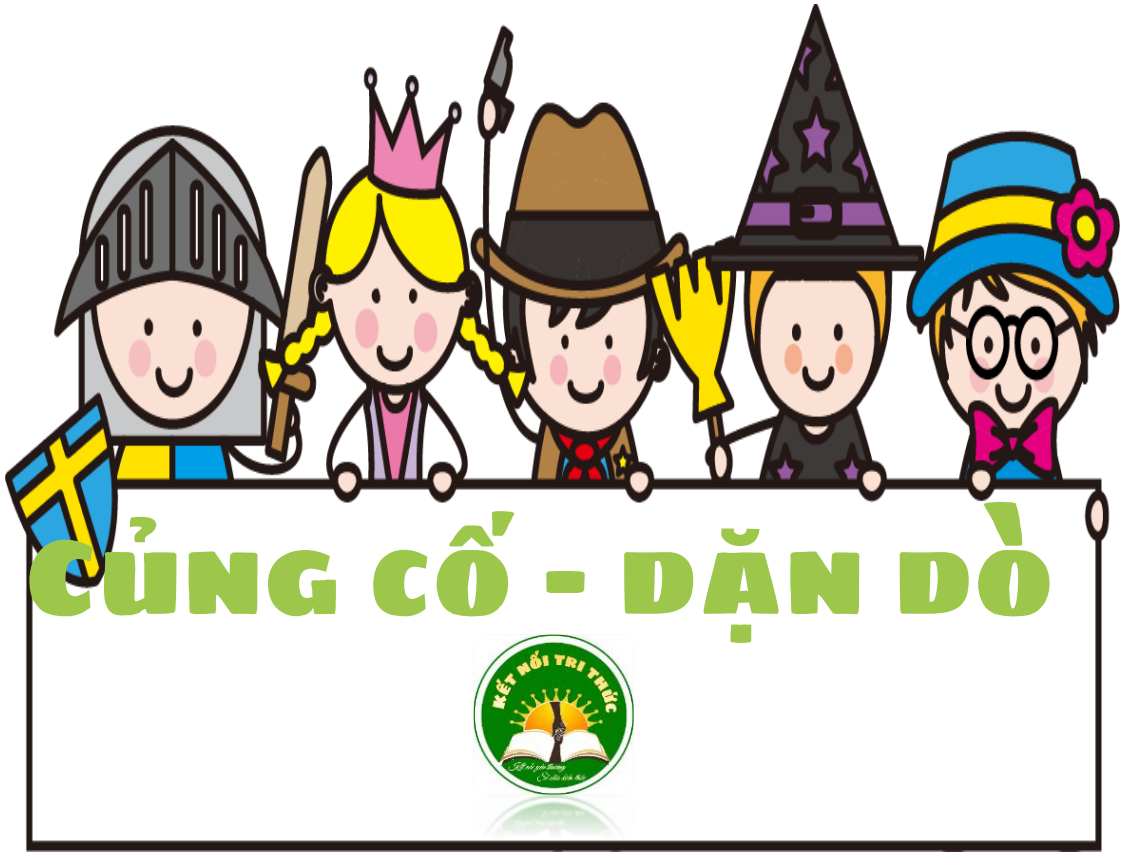

# CỦNG CỐ - DẶN DÒ

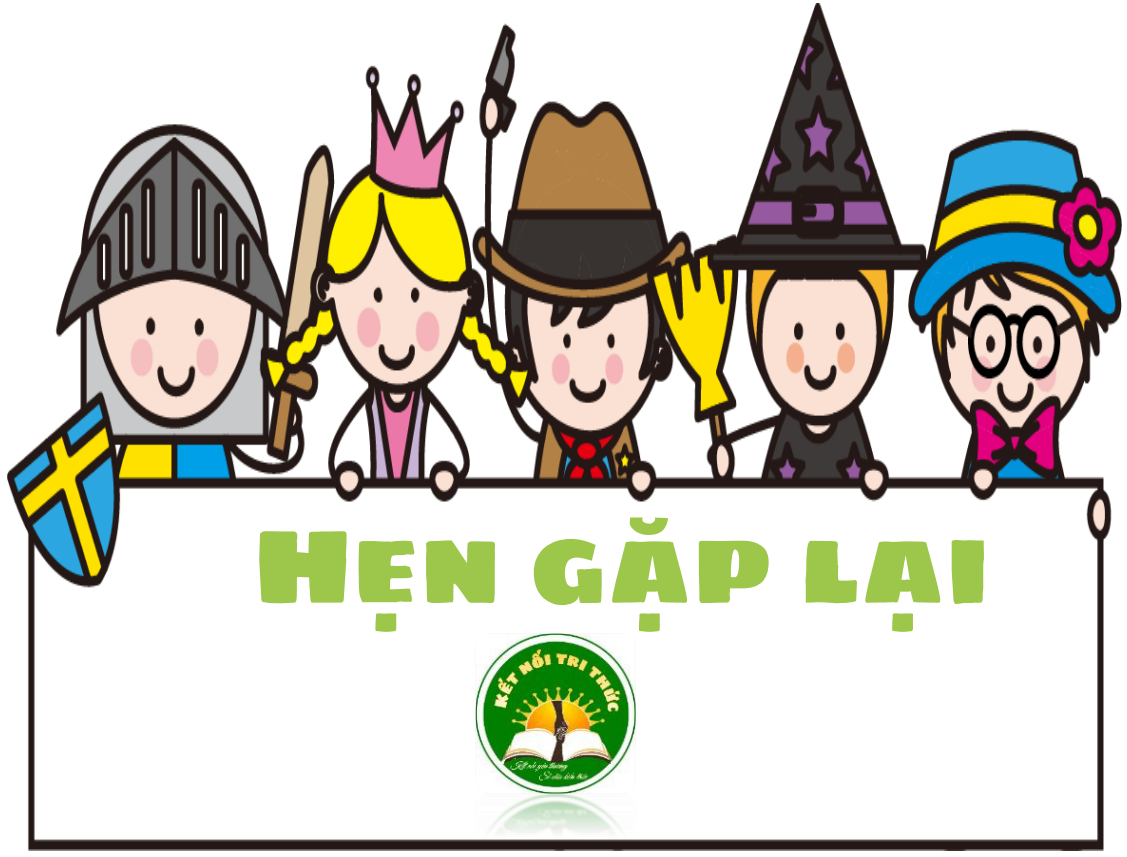

# HẸN GẶP LẠI

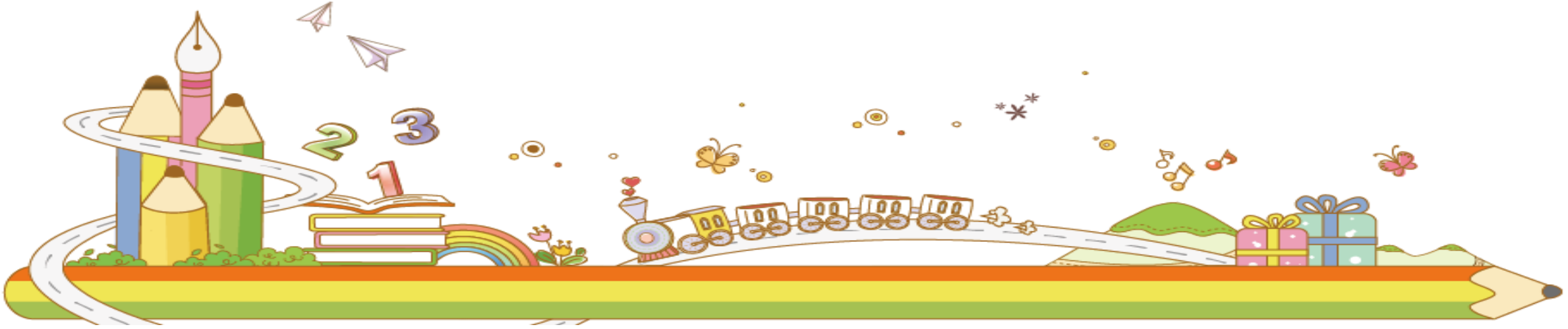